かたちパズル

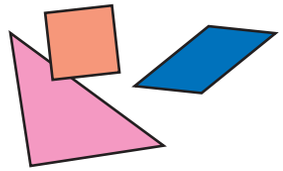

がつ	にち	なまえ

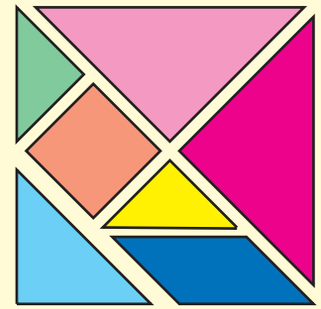

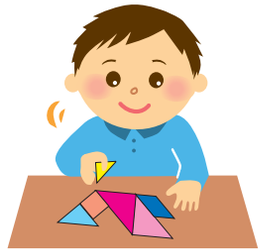

◇ 右(みぎ)の いたを いくつか ならべて、

①～⑥の かたちを つくったよ。

それぞれ、なんまいの いたが つかわれているかな？

いた

① ねこ

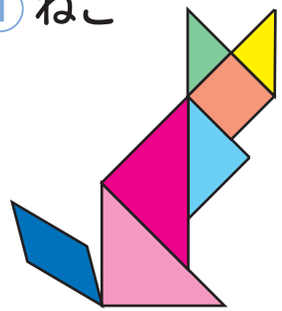

さんかくのいた

（　　）まい

しかくのいた

（　　）まい

② いぬ

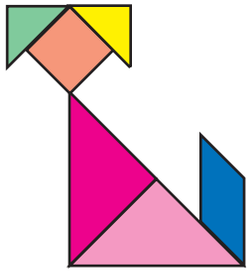

さんかくのいた

（　　）まい

しかくのいた

（　　）まい

③ とり

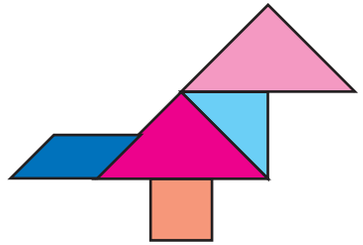

さんかくのいた

（　　）まい

しかくのいた

（　　）まい

④ いえ

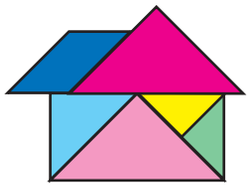

さんかくのいた

（　　）まい

しかくのいた

（　　）まい

⑤ くじら

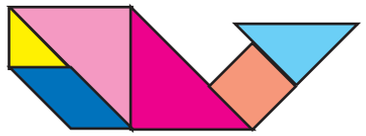

さんかくのいた

（　　）まい

しかくのいた

（　　）まい

⑥

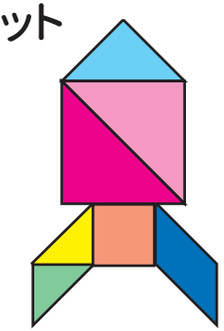

ロケット

さんかくのいた

（　　）まい

しかくのいた

（　　）まい