こたえ　かんたん★9

つみきの もんだい

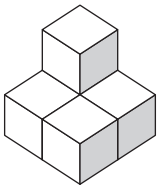

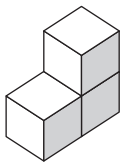

ひだりの つみきと みぎの つみきを あわせると、ぜんぶで いくつに なりますか？　その かず だけ ○ を かきましょう。

○ ○ ○ ○ ○ ○ ○
○

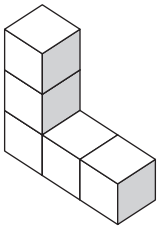
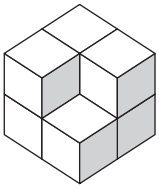

○ ○ ○ ○ ○ ○ ○
○ ○ ○ ○ ○

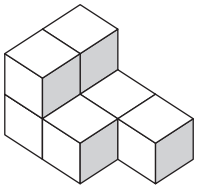
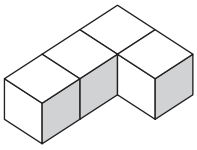

○ ○ ○ ○ ○ ○ ○
○ ○ ○ ○

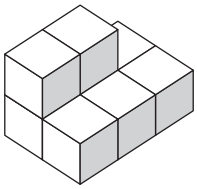
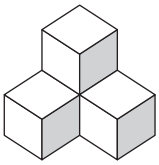

○ ○ ○ ○ ○ ○ ○
○ ○ ○ ○ ○

すたぺんドリル　積み木の問題プリントは　すたぺんドリル　検索　で無料ダウンロード印刷ができます